Муниципальное бюджетное дошкольное образовательное учреждение
«Детский сад комбинированного вида №8»
Алексеевского городского округа

«Путешествие по математическим островам»

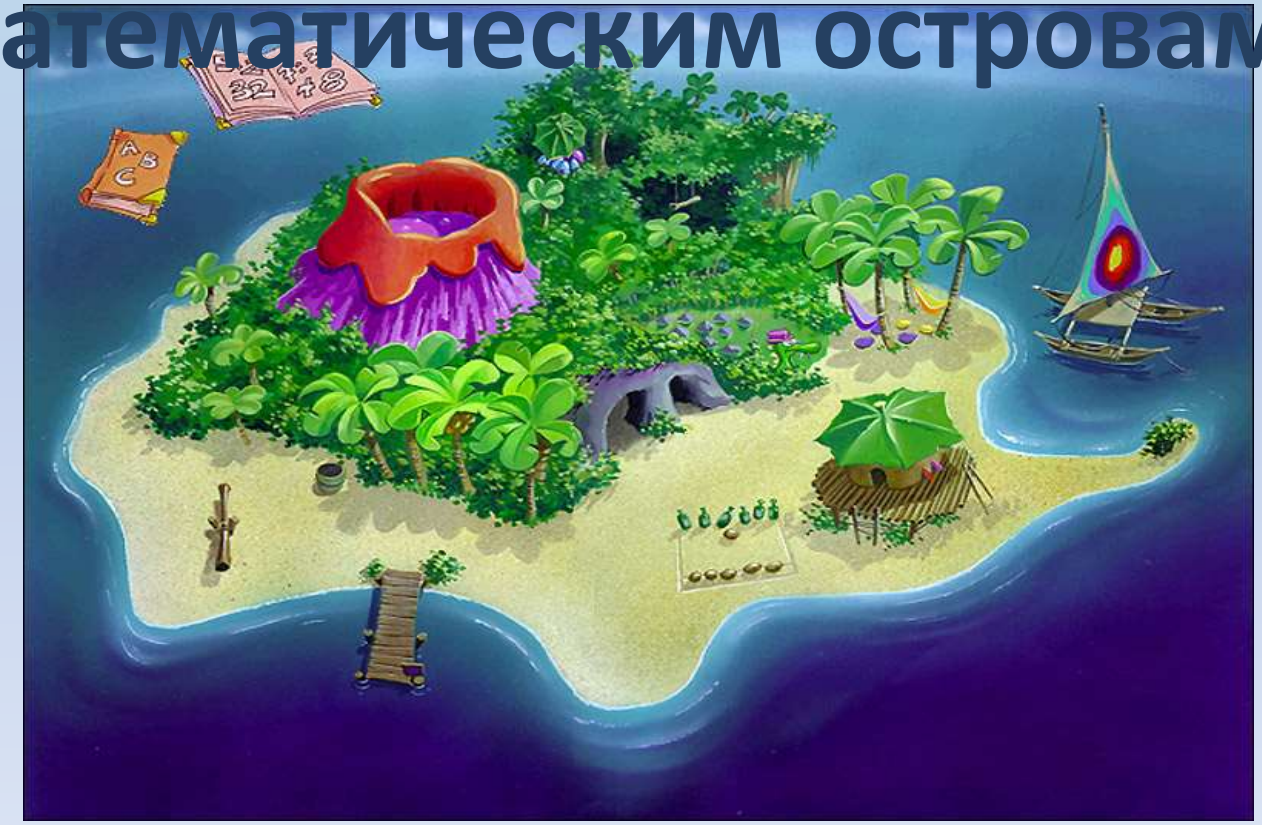

Воспитатели: Семина Е.Н., Козлова Л.П.

Это наша карта путешествия по математическим островам

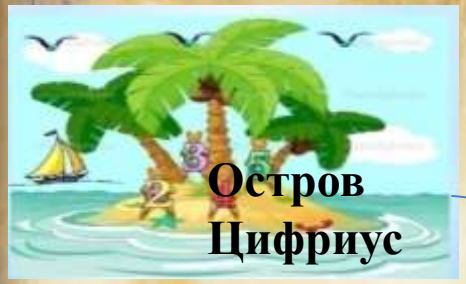

Остров Цифриус

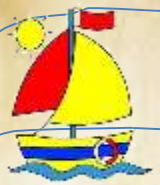

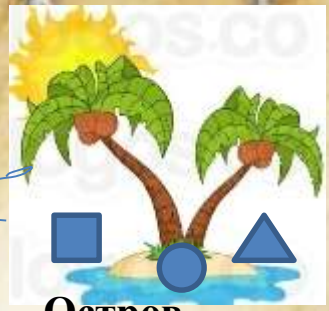

Остров Геометрикус

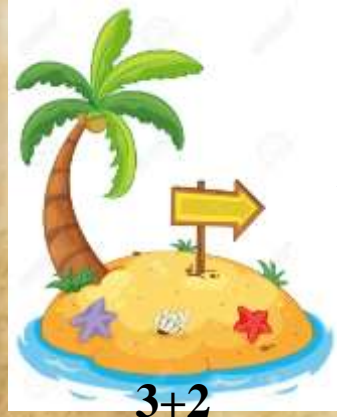

3+2

Остров задач

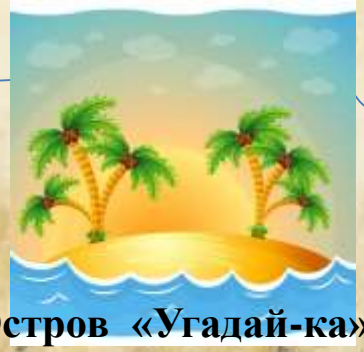

Остров «Угадай-ка»

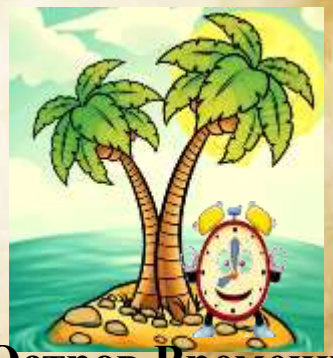

Остров Времени

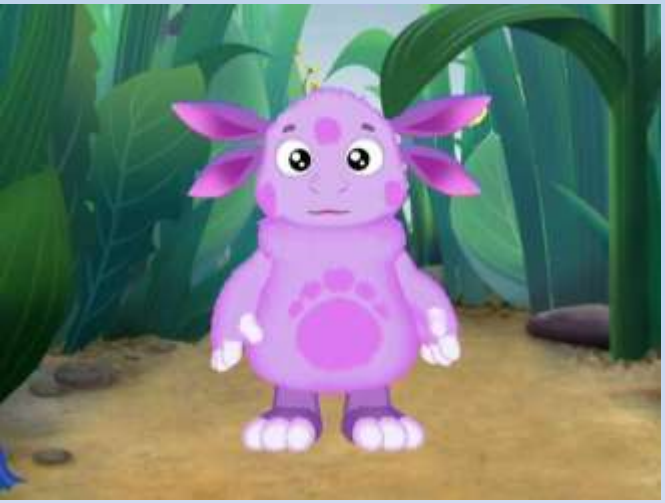

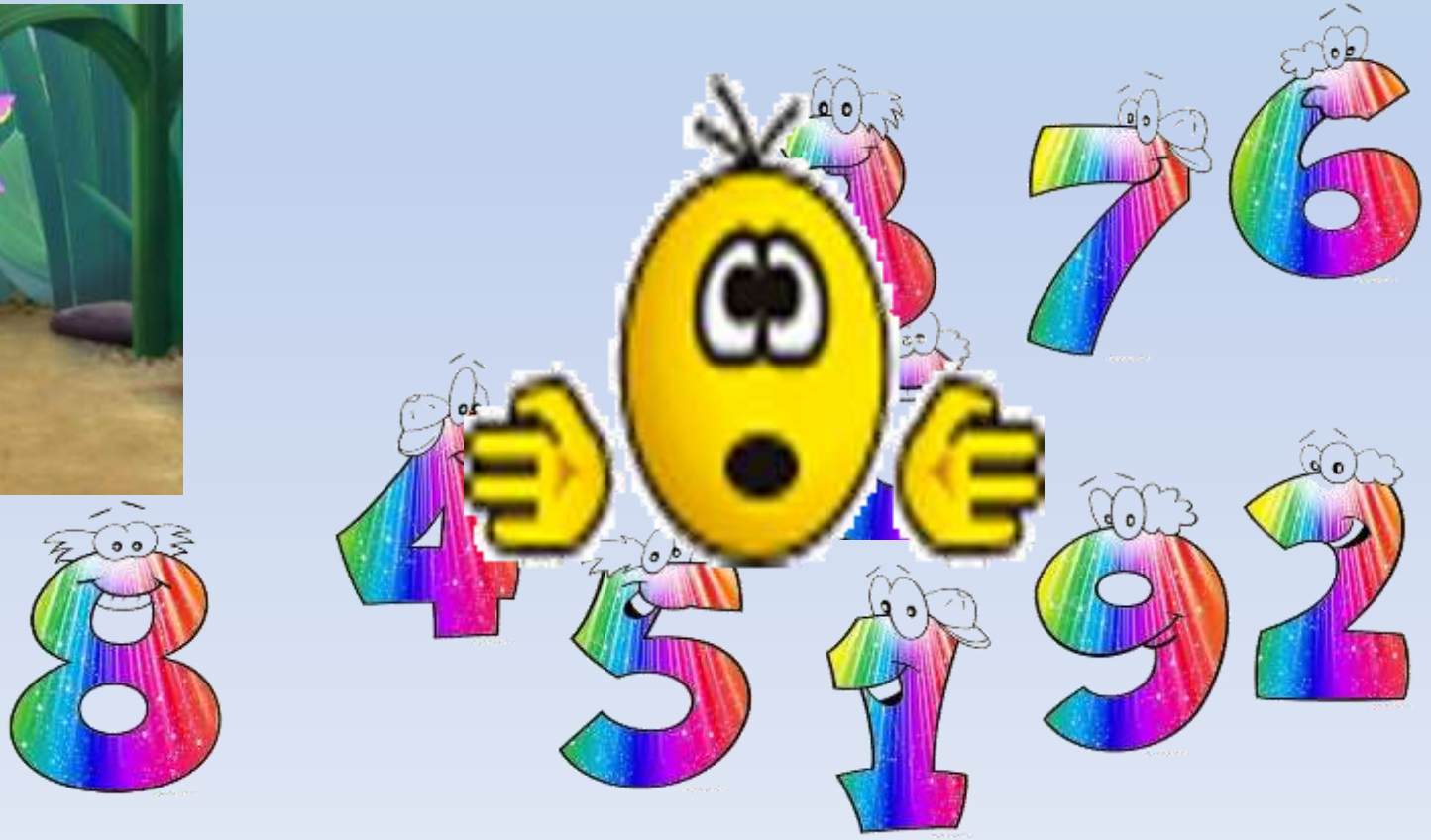

Мы попали на остров Цифриус «Помоги Лунтику»
Расставь цифры по порядку и посчитай в обратном направлении с 10 до 1

И еще одно задание жителей Цифриус для вас «Рассели жильцов в домик»

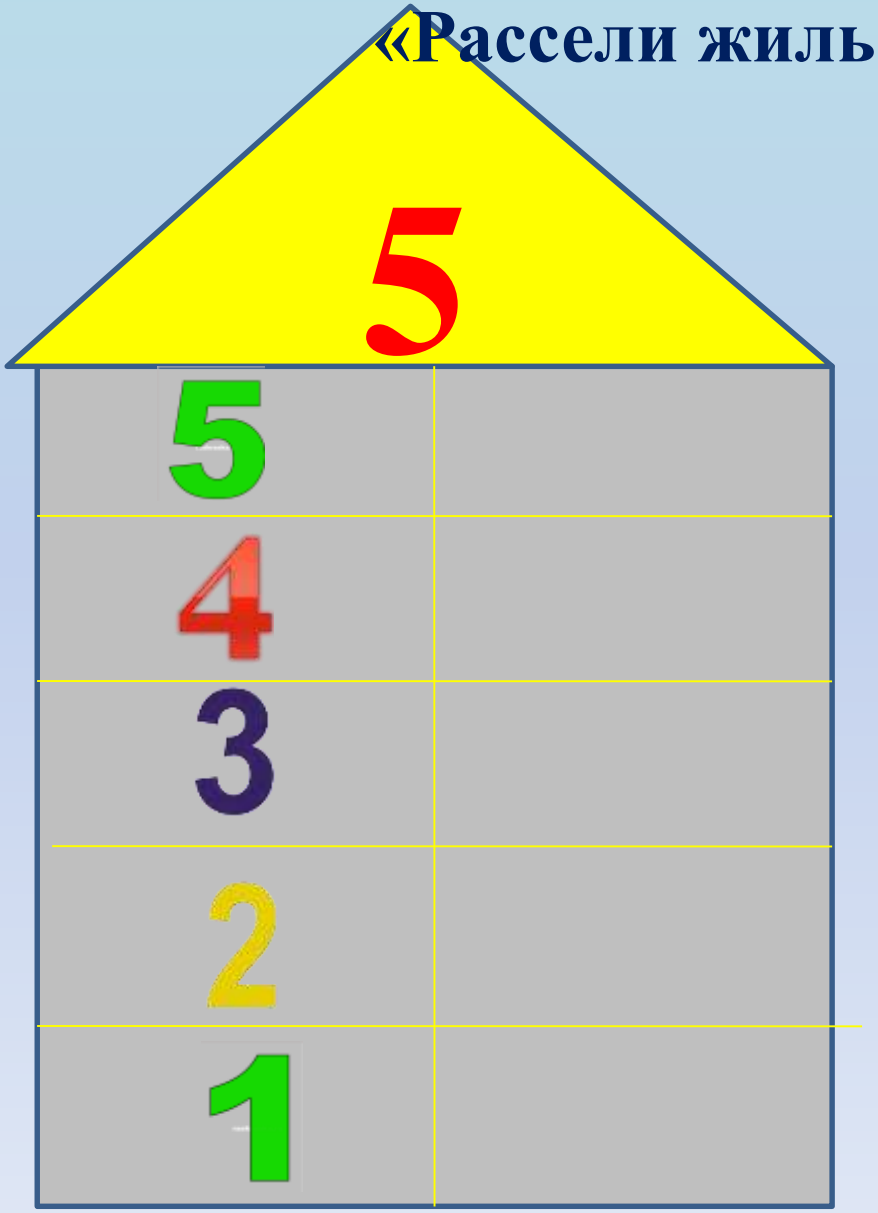

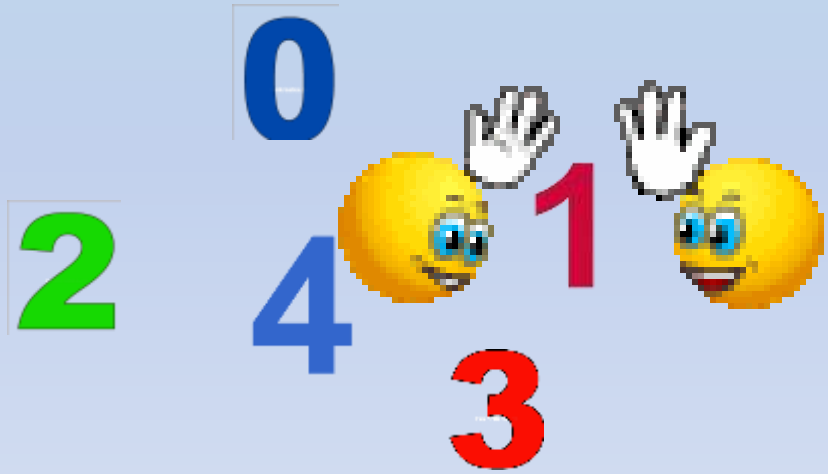

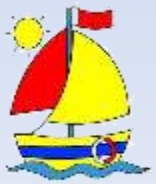

А теперь мы на острове Геометрикус
«Помогите Русалочке найти лишнюю фигуру»

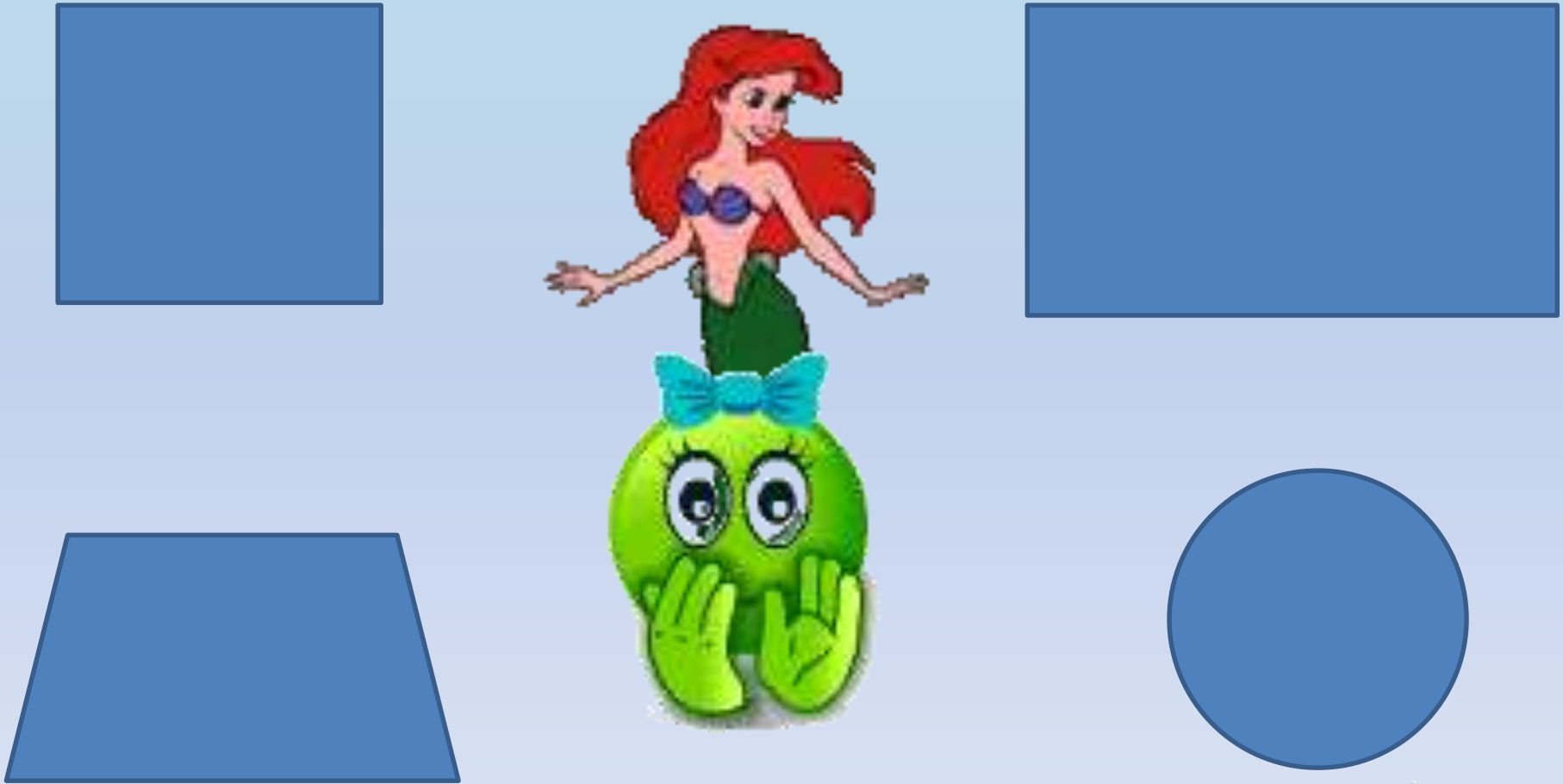

И еще одно задание для вас - «Из каких фигур построен дом»

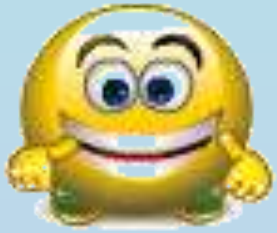

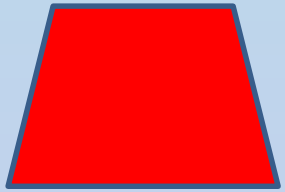

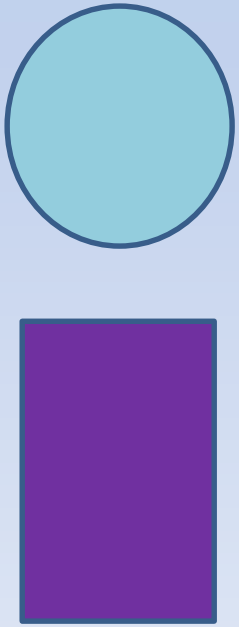

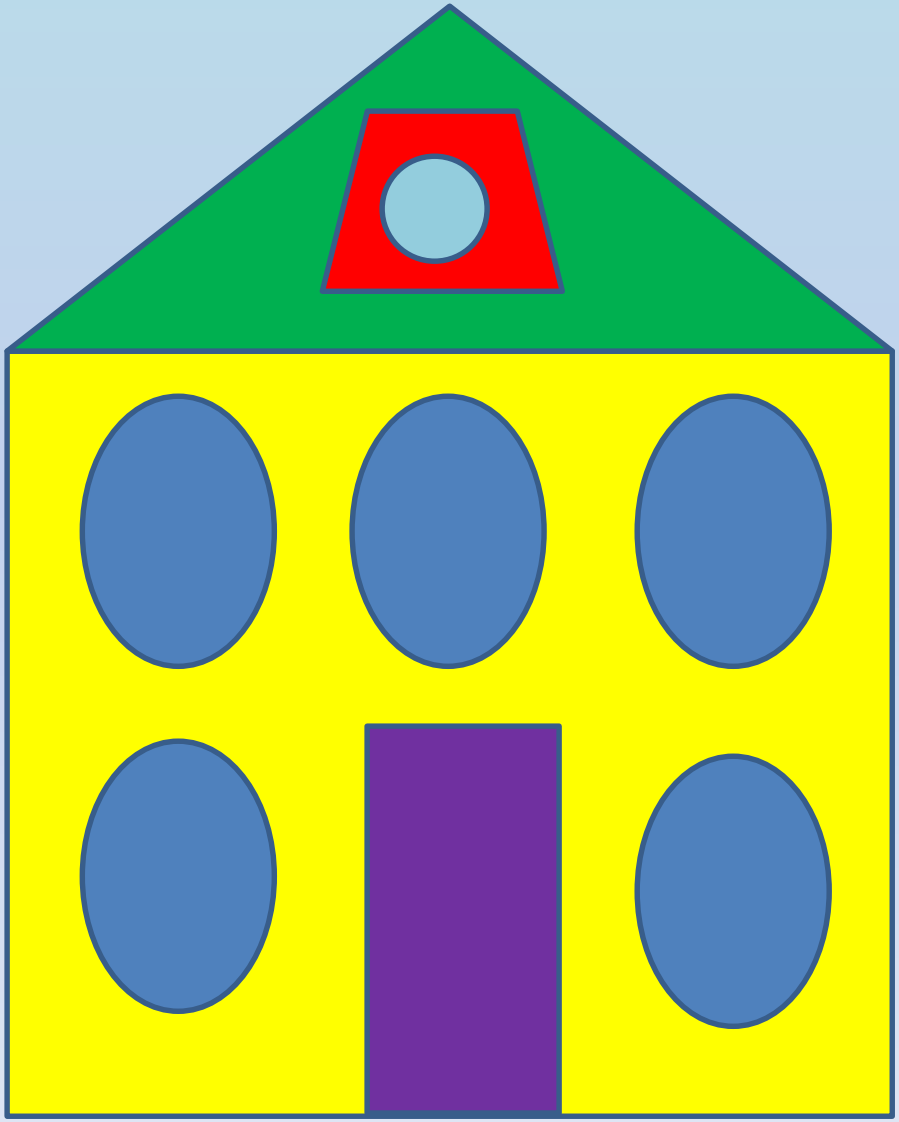

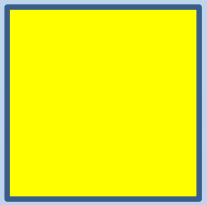

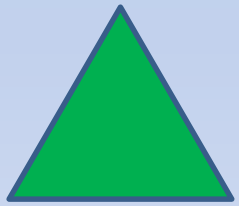

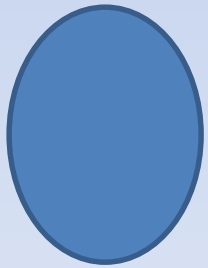

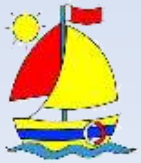

А теперь мы попали на остров задач

Три пушистых кошечки
Улеглись в лукошечке.
Тут одна к ним прибежала.
Сколько вместе кошек стало?

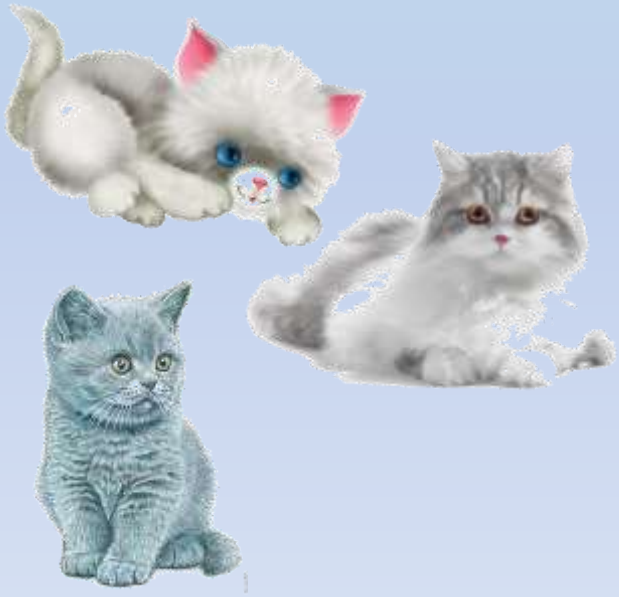

$$3 + 1 = 4$$

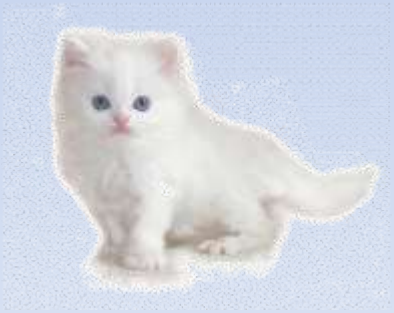

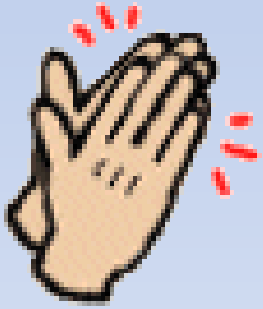

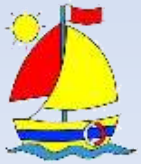

А эту задачку вы решите?

Сорвал Незнайка апельсины

Их было ровно 9 штук

2 потерял он по дороге

Сколько апельсинов осталось, мой друг?

9 - 2 = 7

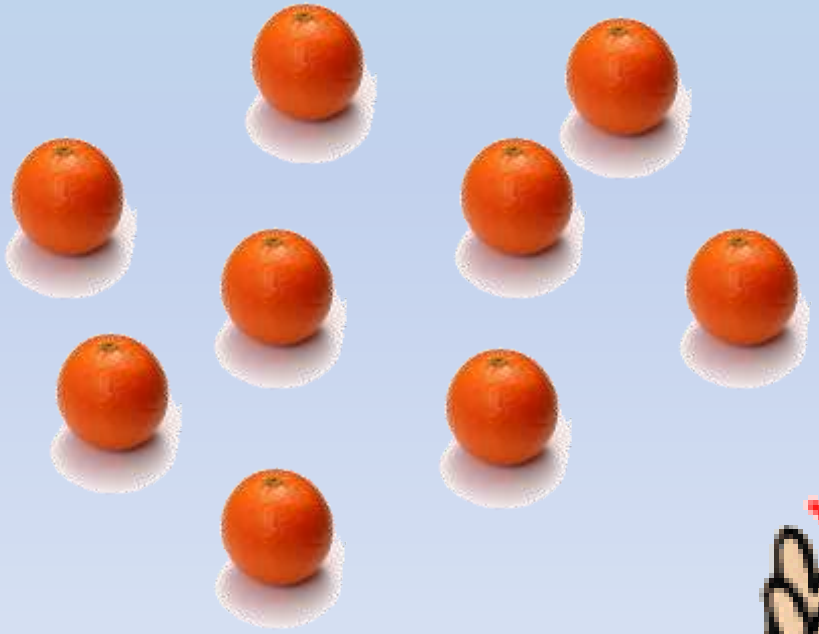

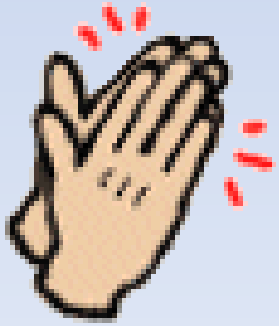

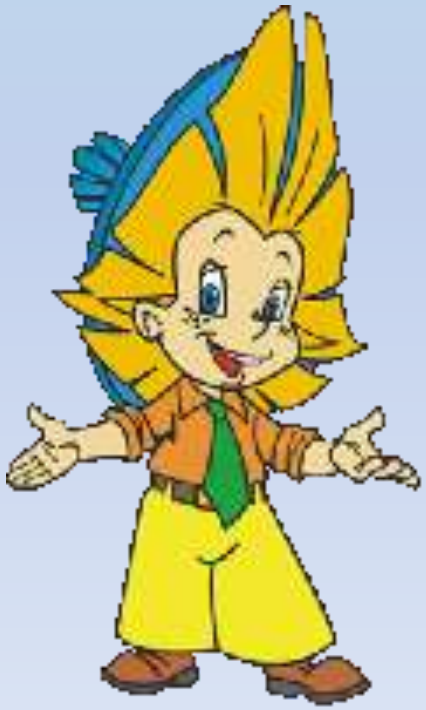

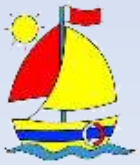

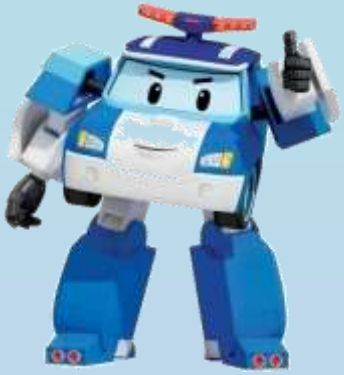

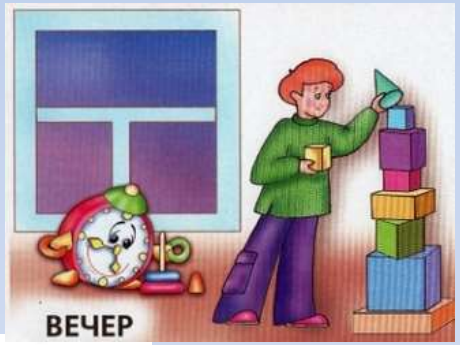

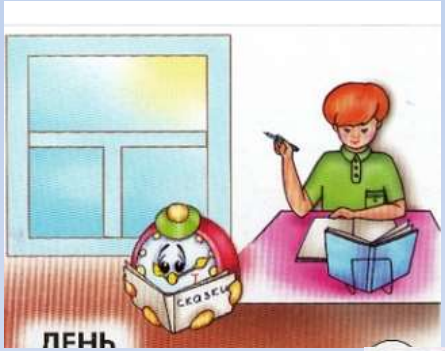

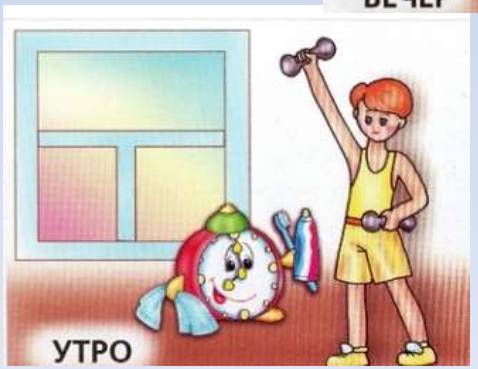

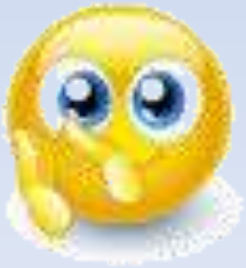

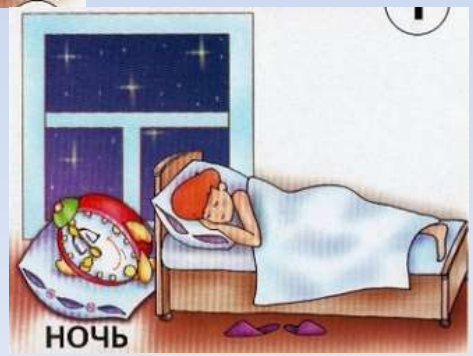

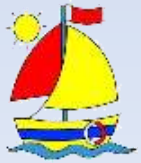

А теперь мы на острове времени и здесь нас встречает Робокару Поли. Помогите ему определить последовательность частей суток

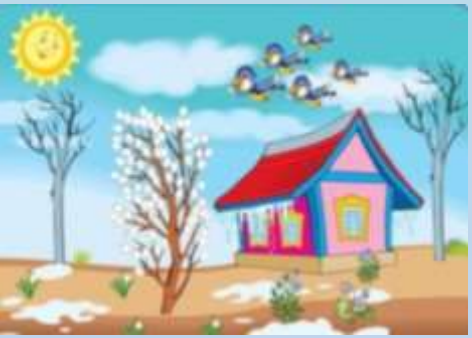

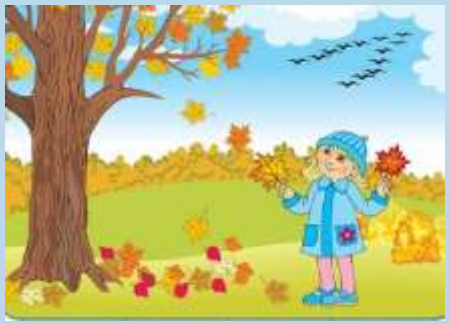

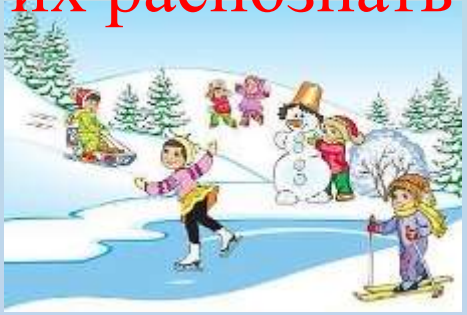

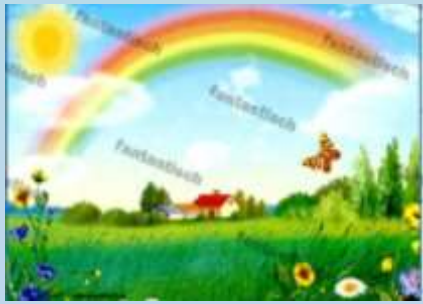

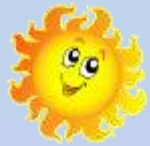

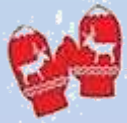

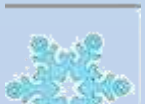

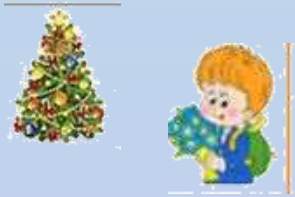

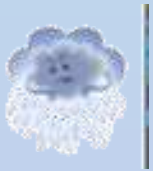

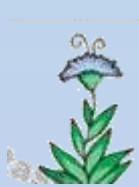

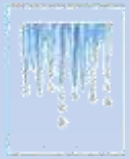

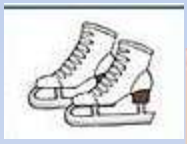

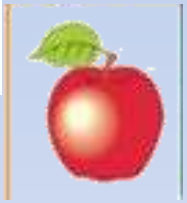

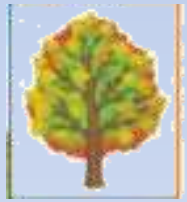

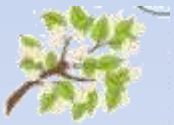

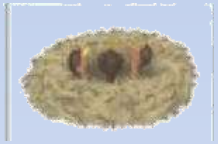

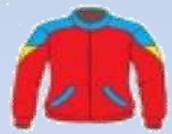

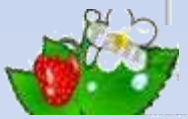

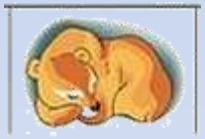

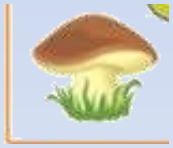

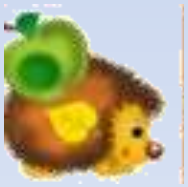

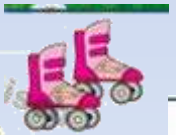

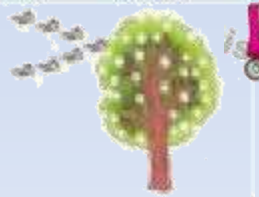

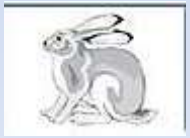

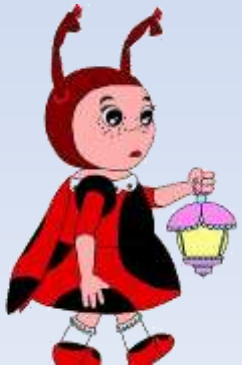

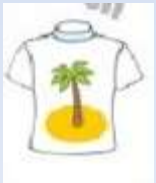

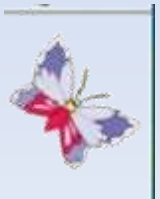

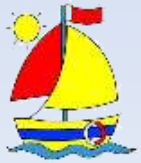

А Мила не знает признаки времен года.
Вы поможите ей их распознать

А это остров Угадай-ка!

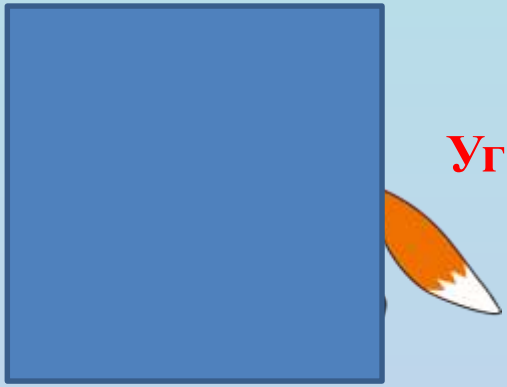

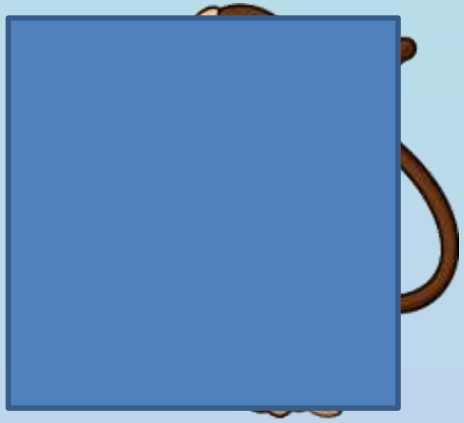

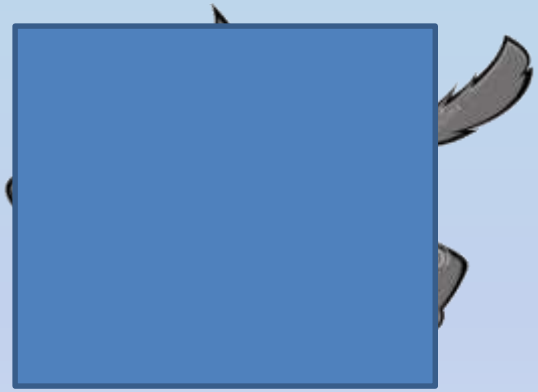

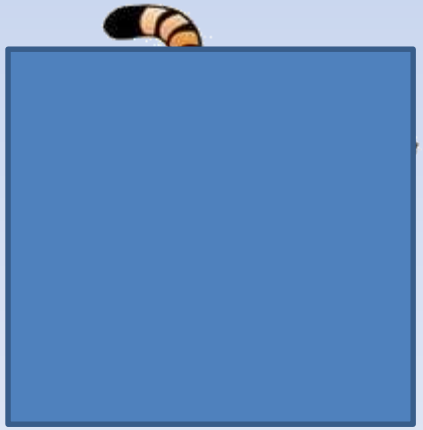

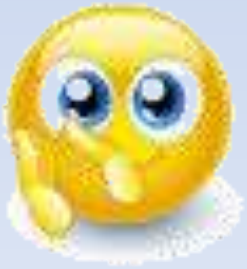

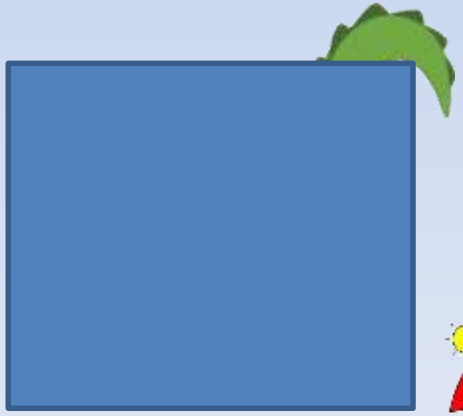

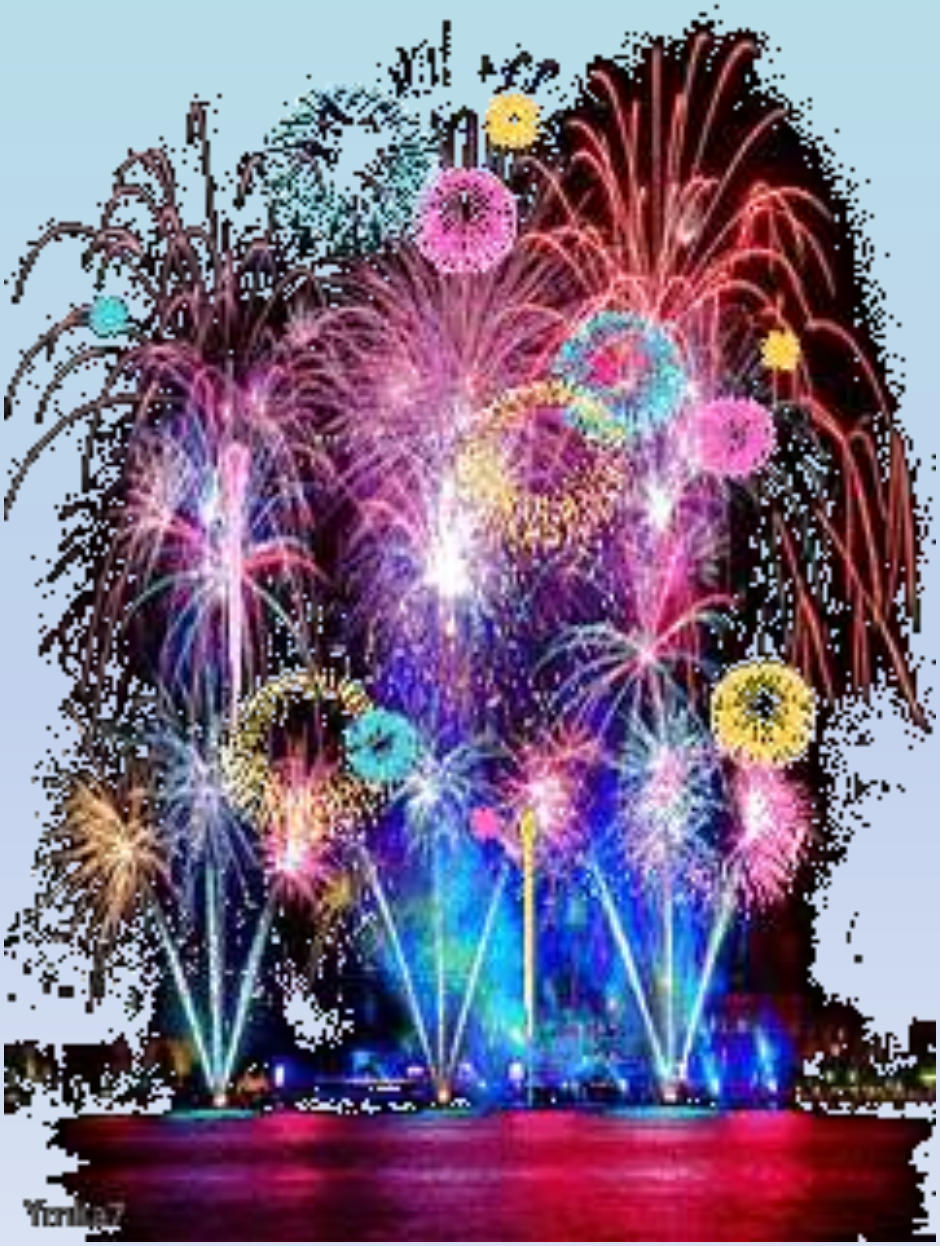

Угадай, кто спрятался за квадратом

Молодцы!!!